U.T.P.

Guía de aprendizaje matemática segundo básico

Nombres: …….	**Apellidos:** …….	**RUN:** …….	
Curso:…….. Letra: ……...	**Fecha:**	**Puntaje Obtenido**	**Nota:**

OBJETIVO: Identificar decenas y unidades

1.-

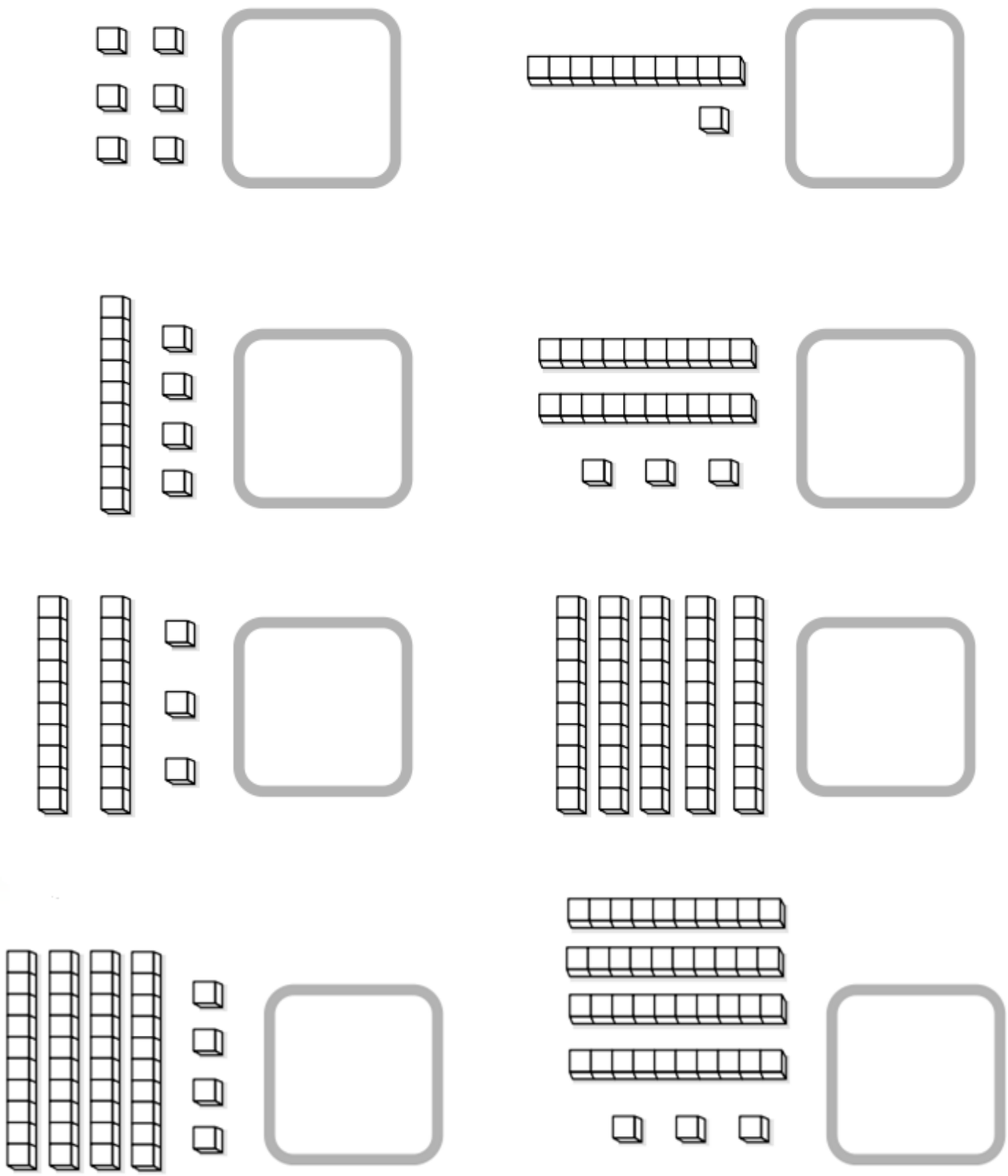

Cuenta las unidades y decenas , luego escribe el número en el recuadro

2.- Completa los ábacos :

D	U
3	3

D	U
5	7

D	U
8	5

D	U
7	5

D	U
4	9

D	U
9	8

D	U
3	7

D	U
5	9

3.- Observa las imágenes coloca la cantidad correspondiente y escribe el número en palabras:

a.-

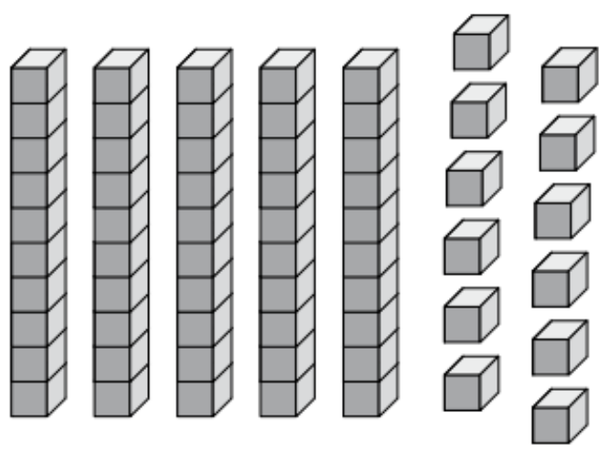

¿Cuántos cubos hay?

Respuesta: Hay ..... cubos.

Escribe la cantidad en palabras:

Hay ..... cubos.

b.-

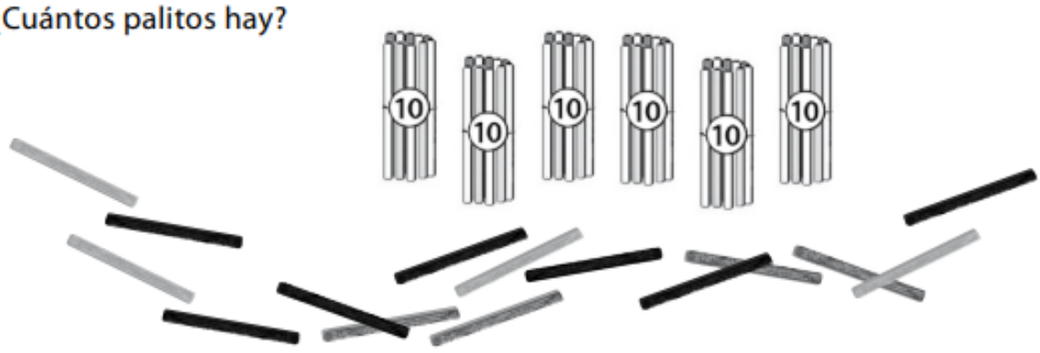

¿Cuántos palitos hay?

Respuesta: Hay [ ][ ] + [ ] palitos.

En total hay ..... palitos.

c.-

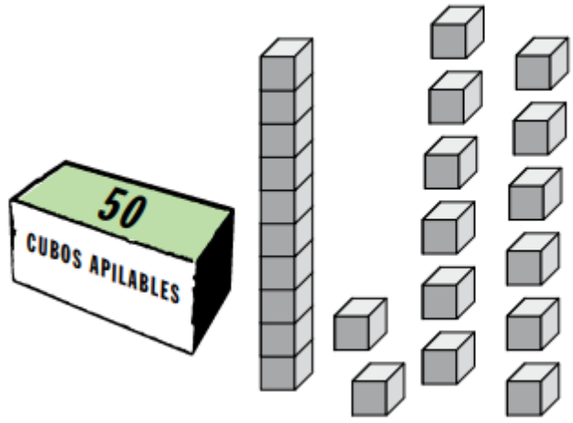

¿Cuántos cubos hay?

Respuesta: Hay ..... cubos.

d.-

Una moneda de 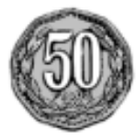

equivale a 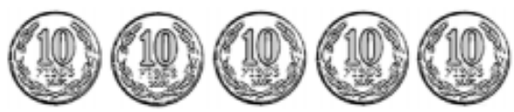

¿Cuánto dinero hay?

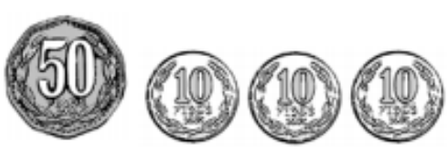

Hay $ ..... .

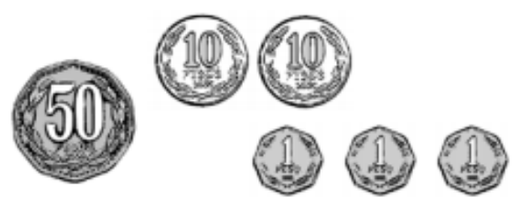

Hay $ ..... .

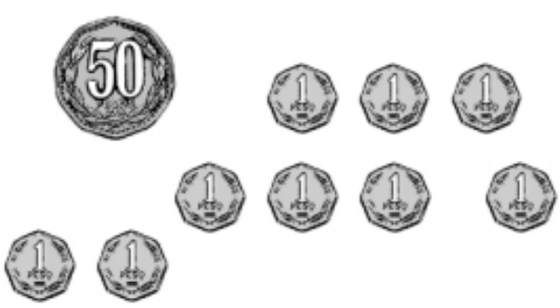

Hay $ ..... .

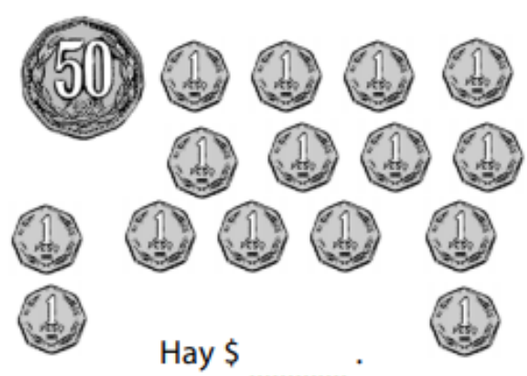

Hay $ ..... .